مقدمه ناشر

سلام به همه‌ی دوستای خوب دانش‌آموز!

امیدوارم حالتون حسابی خوبِ خوب باشه. یک موضوع خیلی مهم ذهنمو مدام به خودش مشغول کرده! گفتم بهتره اون رو با شماها در میون بذارم. در این چند سال یک اتفاق خیلی بد افتاده و اون بدخط‌شدن بیشتر دانش‌آموزهاست. متأسفانه این روزها فعالیت‌های مرتبط با ماهیچه‌های انگشتان دست، مثل رنگ‌آمیزی، نقاشی و نوشتن توسط دانش‌آموزها هر روز داره کم‌تر و کم‌تر می‌شه و به همین دلیل دست‌خط بچه‌ها اون چیزی نیست که باید باشه. بدخطی بچه‌ها باعث یک اتفاق خیلی بدتر شده به اسم نامرتب‌نویسی! البته من تا حالا خودم این عبارت رو جایی ندیدم، ولی فقط این عبارت می‌تونست حرف دلم رو روی کاغذ بیاره!

نامرتب‌نویسی دانش‌آموزها یکی از دردناک‌ترین ویژگی‌هاییه که من به عنوان یک معلم در بیشتر دانش‌آموزها می‌بینم و دوست دارم هر جوری شده اون رو برطرف کنم، اما نمی‌شه! چون خود بچه‌ها اصلاً متوجه وجود این مشکل و اهمیتش نیستن و حواسشون نیست که این موضوعِ به ظاهر کوچک و پیش پا افتاده چه اثر بدی روی یادگیریشون و از اون مهم‌تر روی لذّت‌نبردنشون از فعالیت‌های نوشتاری داره.

امیدوارم مقدمه‌ی این کتاب شما رو راجع به دست‌خطتون و مرتب‌بودن نوشته‌هاتون به فکر فرو ببره و بعدش یه تصمیم بزرگ بگیرین.

مراقب نوشته‌هاتون باشین

تا بعد

فهرست

ریاضی

فصل اول: عدد و رقم ۶
فصل دوم: جمع و تفریق اعداد دورقمی ۱۴
فصل سوم: اشکال هندسی ۲۲
فصل چهارم: عددهای سه‌رقمی ۲۹
فصل پنجم: اندازه‌گیری ۳۹
فصل ششم: جمع و تفریق اعداد سه‌رقمی ۴۸
فصل هفتم: کسر و احتمال ۶۰
فصل هشتم: آمار و نمودار ۶۷

فارسی

درس اول: کتاب‌خانه‌ی کلاس ما ۷۴
درس دوم: مسجدِ محلّه‌ی ما ۷۷
درس سوم: خرس کوچولو ۷۹
درس چهارم: مدرسه‌ی خرگوش‌ها ۸۲
درس پنجم: چوپان درست‌کار ۸۴
درس ششم: کوشا و نوشا ۸۶
درس هفتم: دوستان ما ۸۸
درس هشتم: از همه مهربان‌تر ۹۱
درس نهم: زیارت ۹۳
درس دهم: هنرمند ۹۵
درس دوازدهم: فردوسی ۹۸
درس سیزدهم: ایرانِ زیبا ۱۰۰
درس چهاردهم: پرچم ۱۰۴
درس پانزدهم: نوروز ۱۰۶
درس شانزدهم: پرواز قطره ۱۰۸
درس هفدهم: مثلِ دانشمندان ۱۰۹

علوم

درس اول: زنگ علوم (گردش در باغ) ۱۱۴
درس دوم: هوای سالم، آب سالم ۱۱۵
درس سوم: زندگی ما و گردش زمین (۱) ۱۱۹
درس چهارم: زندگی ما و گردش زمین (۲) ۱۲۱
درس پنجم: پیام رمز را پیدا کن (۱) ۱۲۴
درس ششم: پیام رمز را پیدا کن (۲) ۱۲۶
درس هفتم: اگر تمام شود ۱۲۹
آزمون: ارزشیابی نوبت اول ۱۳۳
درس هشتم: بسازیم و لذّت ببریم! ۱۳۵
درس نهم: سرگذشت دانه ۱۳۶
درس دهم: درون آشیانه‌ها ۱۴۰
درس یازدهم: من رشد می‌کنم ۱۴۳
درس دوازدهم: برای جشن آماده شویم ۱۴۵
درس سیزدهم: بعد از جشن ۱۴۸
درس چهاردهم: از گذشته تا آینده (نان) ۱۵۲
آزمون: ارزشیابی نوبت دوم ۱۵۵

فصل اول | عدد و رقم

عدد و شمارش

۱ بشمار، به عدد بنویس و چوب خط بکش.

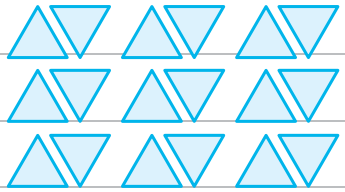

به عدد: .....

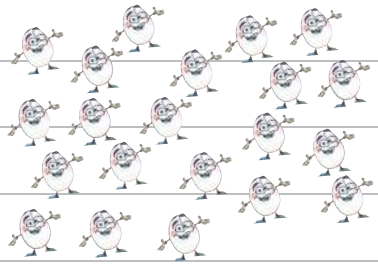

به عدد: .....

۲

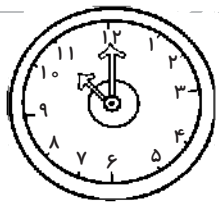

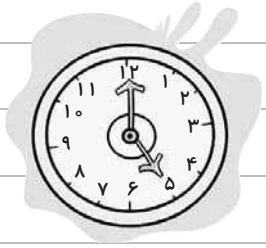

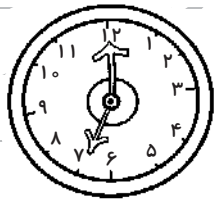

ساعتی که عدد ۵ را نشان می‌دهد، رنگ بزن.

۳ با خط کش عددهای مثل هم را به هم وصل کن.

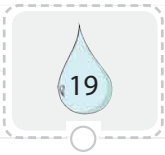

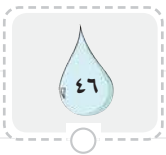

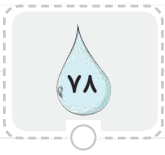

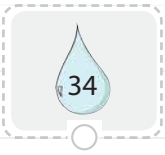

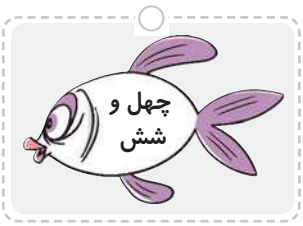

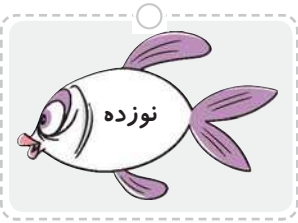

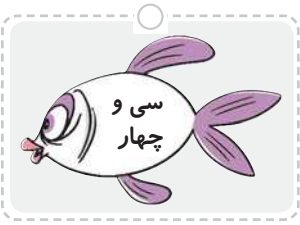

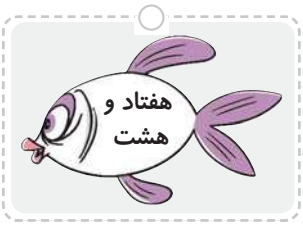

۴ به عددهای زیر دقت کن، عدد قبل و بعد آن‌ها را درون گلبرگ‌ها بنویس.

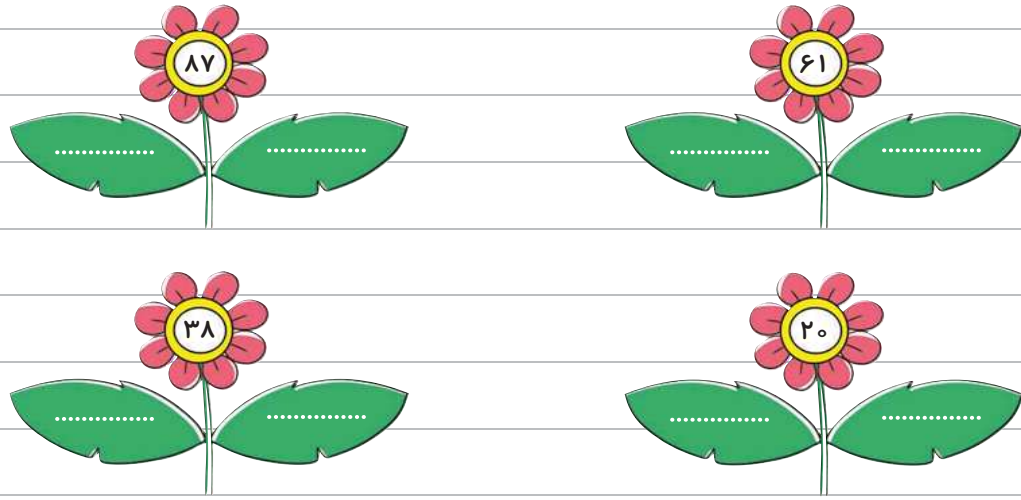

دسته‌های ده‌تایی و یکی

۵ عدد روی هر بادکنک را بخوان.

الف بادکنک‌هایی را که یکان عدد داخل آن ۳ است، رنگ بزن.

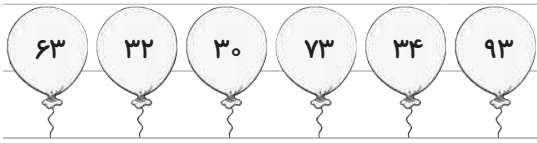

ب بادکنک‌هایی را که دهگان عدد داخل آن ۶ است، رنگ بزن.

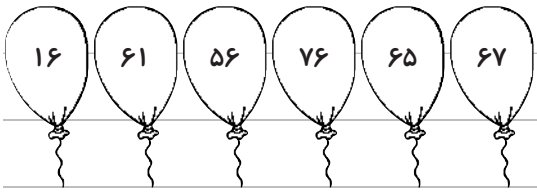

پ داخل بادکنک‌ها اعدادی را بنویس که دهگان آن‌ها ۷ باشد.

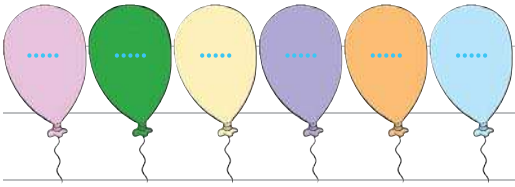

۶ رقم‌های اعداد زیر را بنویس.

۶۵ ⇦ ..... و .....

۱۴ ⇦ ..... و .....

۴۷ ⇦ ..... و .....

۷ بالون‌های یک‌رقمی را با مداد سبز و بالون‌های دورقمی را با مداد قرمز رنگ کن.

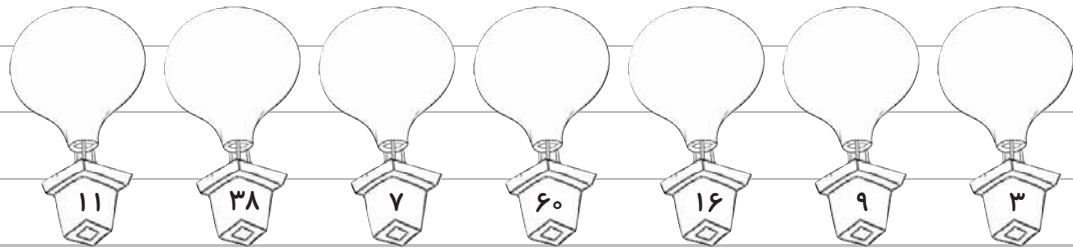

۸ دسته‌های ده‌تایی جدا کن، در جدول قرار بده و عدد مناسب را بنویس.

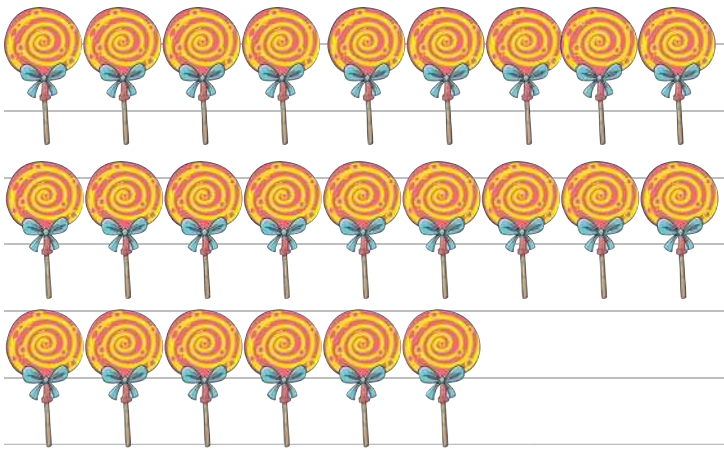

ده‌تایی	یکی

عدد: .....

حروف: .....

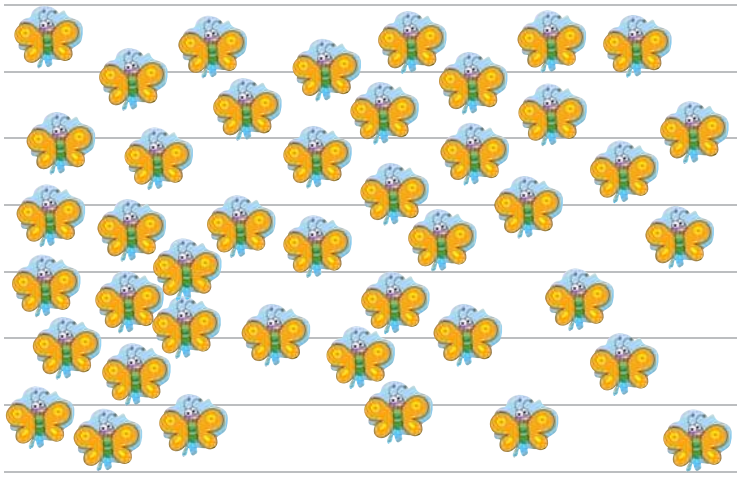

ده‌تایی	یکی

عدد: .....

حروف: .....

۹ با کارت‌های زیر، تا می‌توانی عدد ۲رقمی بساز و بنویس.

۵ ۷ ⇨ .....

۳ ۰ ۹ ⇨ .....

۱۰ رقم دهگان هر عدد را جدا کن و درون چتر زیر آن بنویس.

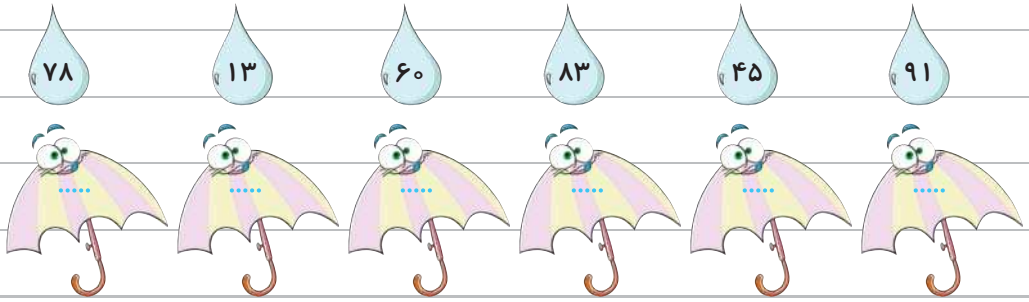

۱۱ سه قسمت دیگر شکل را با استفاده از خط‌کش و شابلون کامل کن.

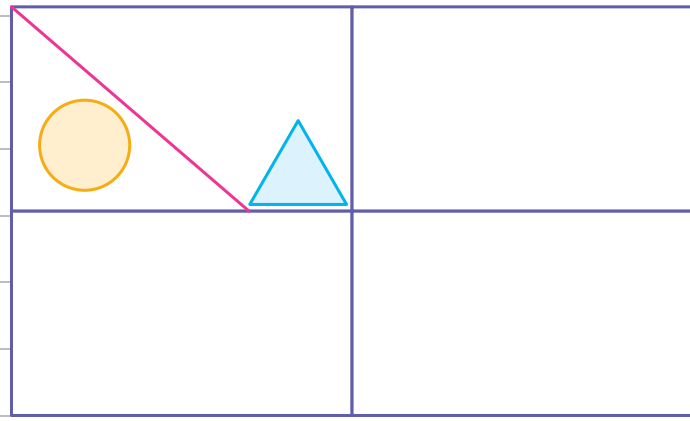

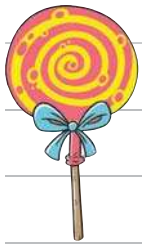

۱۲ زهره ۱۶ آبنبات داشت. ۷تا از آن‌ها با طعم پرتقالی و بقیه با طعم توت‌فرنگی بود. زهره چند آبنبات توت‌فرنگی داشت؟ (شکل بکش.)

زهره ..... آبنبات توت‌فرنگی داشت.

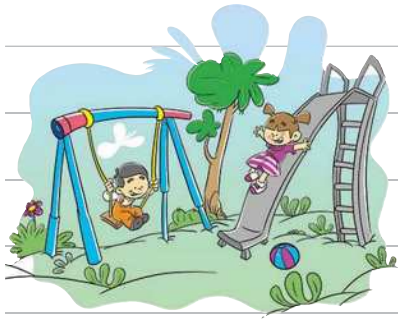

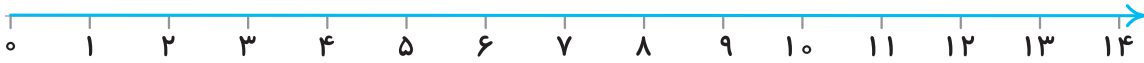

۱۳ در پارکی ۱۴ کودک در حال بازی‌کردن بودند. ۸تا از آن‌ها همراه مادرشان از پارک خارج شدند و پس از چند دقیقه ۵ کودک دیگر وارد پارک شدند. حالا چند کودک در پارک بازی می‌کنند؟ (با استفاده از محور حل کن.)

..... کودک در پارک بازی می‌کنند.

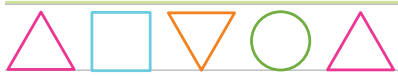

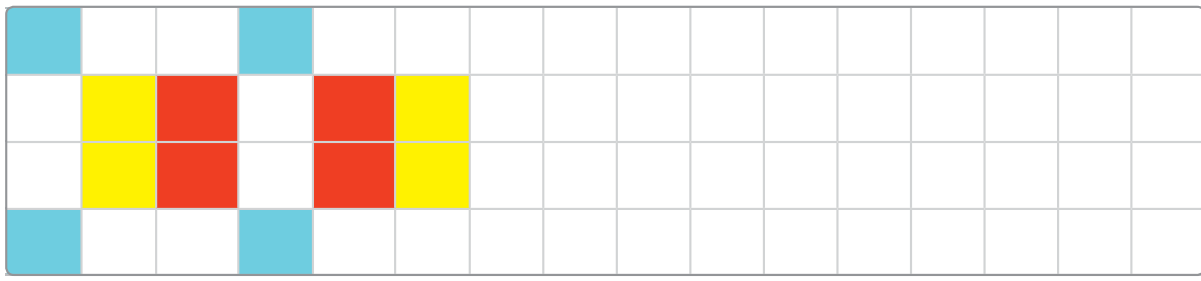

۱۴ الگوها را ادامه بده.

۱۵ بگو من چه عددی هستم؟

الف عددی دورقمی هستم که رقم یکانم ۲ و رقم دهگانم یک عدد قبل از ۷ است. .....

ب عددی دورقمی هستم که رقم یکانم ۶ و رقم دهگانم ۲تا بیشتر از رقم یکانم است. .....

پ عددی دورقمی هستم که رقم دهگانم ۸ و رقم یکانم ۳تا کم‌تر از دهگانم است. .....

ت عددی دورقمی هستم که رقم دهگانم ۵ و رقم یکانم ۲تا بیشتر از دهگانم است. .....

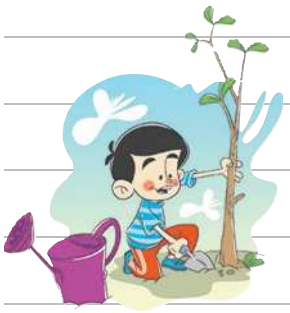

۱۶ حمید ۱۸ نهال کاشته است. خواهرش ۳ نهال بیشتر از او کاشته است. خواهر حمید چند نهال کاشته است؟ (چوب‌خط بکش.)

خواهر حمید ..... نهال کاشته است.

جمع و تفریق

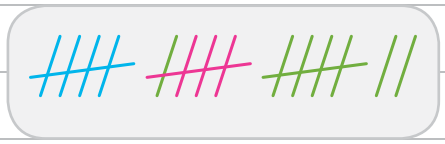

۱۷ مانند نمونه، جواب جمع و تفریق‌های زیر را با کشیدن چوب‌خط به دست بیاور.

۶ + ۴ + ۷ = ۱۷

۷ + ۵ + ۶ = ...

۴ + ۸ + ۳ = ...

۱۸ با کشیدن شکل، مسئله را حل کن و راه‌حل را بنویس.

فراز ۹ ماژیک آبی و ۷ ماژیک قرمز دارد. فراز روی هم، چند ماژیک دارد؟

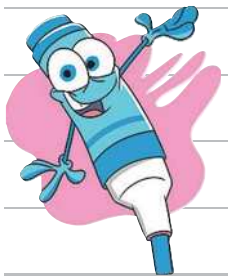

۱۹ شکل زیر مربوط به کدام‌یک از عبارت‌های جمع است؟ با علامت ✔ مشخص کن و جای خالی را پر کن.

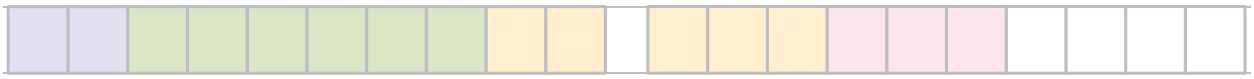

۲+۶+۵+۲= .....

۲+۶+۶+۳= .....

۲+۶+۵+۳= .....

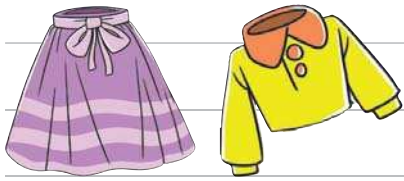

۲۰ مسئله‌ی زیر را با هر روشی که دوست داری حل کن.

شبنم خیاط است. او هفته‌ی گذشته ۵ پیراهن و ۳ دامن دوخته است. این هفته هم ۴ دامن می‌دوزد. شبنم تا آخر این هفته روی هم چند پیراهن و دامن می‌دوزد؟

۲۱ برای شکل‌های زیر جمع یا تفریق مناسب بنویس.

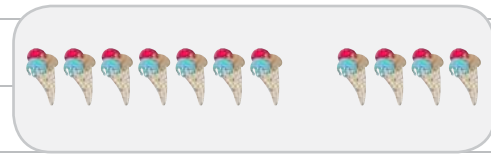

..... ○ ..... = ...

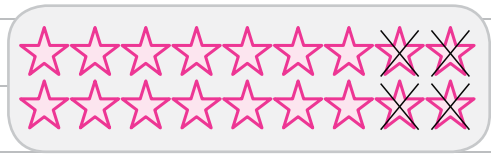

..... ○ ..... = ...

۲۲ جاهای خالی را با اعداد مناسب کامل کن.

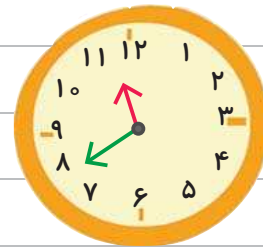

ساعت به ..... مانده

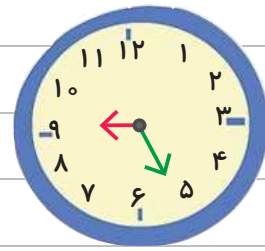

ساعت از ..... گذشته

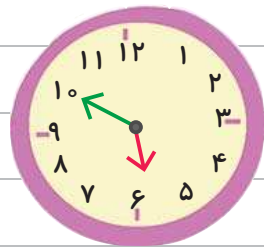

ساعت به ..... مانده

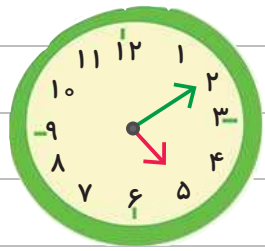

ساعت از ..... گذشته

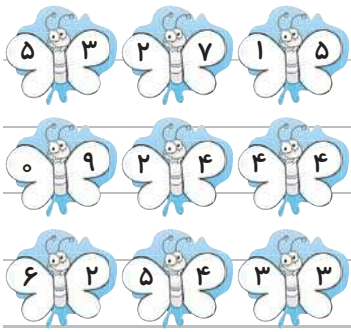

۲۳ هر دو عدد روی بال پروانه را جمع کن و حاصل‌جمع را با توجه به راهنمای جدول رنگ بزن.

	۶
	۹
	۸

۲۴ حاصل‌جمع‌های زیر را به دست آور.

۵+۵+۱۰+۲۰= ..... ۵+۲۰+۳۰+۵+۱۰= .....

۲۰+۲۰+۵+۳۰+۵= ..... ۵+۴+۳۰+۱۰+۲۰= ..... ۳۰+۱۰+۱۰+۵= .....

۲۵ با توجه به جدول، ساعت‌ها را رنگ کن.

ساعت به ۳ مانده	
ساعت از ۷ گذشته	
ساعت به ۱ مانده	

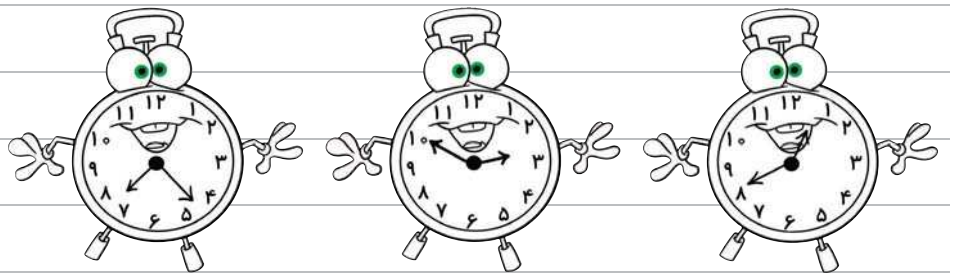

۲۶ جمع‌های زیر را کامل کن. (مانند نمونه)

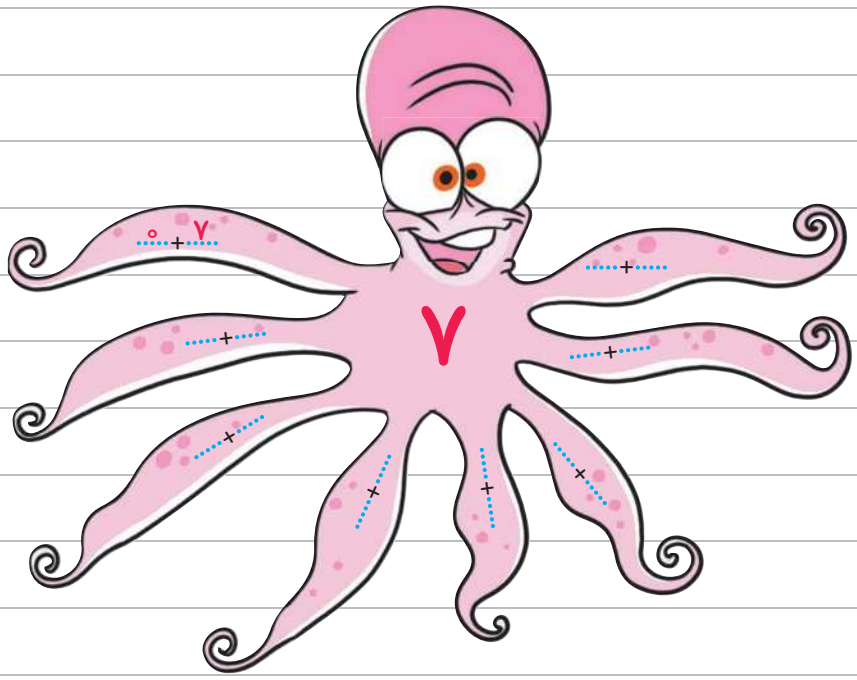

۲۷ الگوهای زیر را انجام بده.

۳ - ۵ - ۷ - ..... - ..... - ..... - ..... - ..... - ..... - .....

۲۵ - ۳۰ - ۳۵ - ..... - ..... - ..... - ..... - ..... - .....

..... - ..... - ..... - ..... - ..... - ..... - ..... - ..... - ۸۰ - ۹۰

شمارش چندتا چندتا

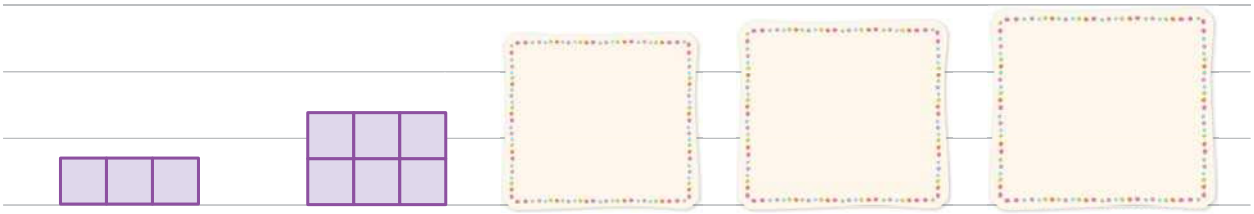

۲۸ هر طبقه‌ی ساختمان زیر از ۳ چینه ساخته شده است. ساختمان‌سازی را تا طبقه‌ی پنجم ادامه بده و الگوی عددی را کامل کن.

طبقه‌ی اول　　طبقه‌ی دوم　　طبقه‌ی سوم　　طبقه‌ی چهارم　　طبقه‌ی پنجم

۳ , ... , ... , ... , ... , ...

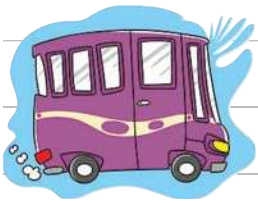

۲۹ اتوبوسی ۹ مسافر داشت. ۵ نفر در ایستگاه اول پیاده شدند و ۴ نفر در ایستگاه دوم سوار شدند. حالا چند مسافر در اتوبوس باقی مانده است؟

۳۰ الگوی عددی زیر را ادامه بده و مربع‌ها را طبق الگو رنگ کن.

۴ - ۸ - ۱۲ - ..... - ..... - ..... - ..... - .....

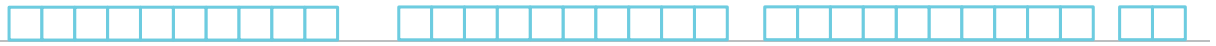

۳۱ جاهای خالی را کامل کن.

الف) در شمارش ۳تا ۳تا عدد قبل از ۱۵ چند است؟ .....

ب) در شمارش ۹تا ۹تا بعد از عدد ۲۷ چه عددی است؟ .....

پ) کوچک‌ترین عدد ساخته‌شده با دو کارت ۸ و ۴ کدام است؟ .....

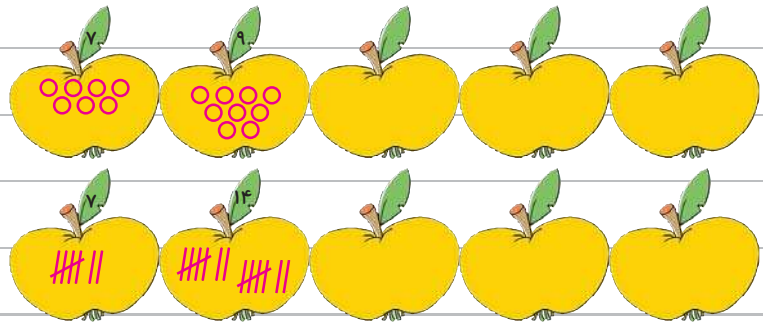

۳۲ با رسم شکل و چوب‌خط الگوهای عددی را کامل کن. (مانند نمونه)

درس دوم
مسجدِ محلّه‌ی ما

۱ فرزندم، شکل درست کلمه را رنگ کن.

جماعط	جمات	جماعت
اکاصی	عکاسی	عکاصی
هوض	حوض	حوز
خش‌حال	خوش‌حال	خوش‌هال

۲

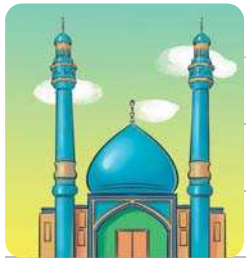

نشانه‌های جاافتاده از کلمه‌های متن زیر را با رنگ دلخواه بنویس.

مردم می‌خـ.....استند برای ا.....لین بار، نماز را به جما.....ت بخـ.....انند. مسجد مـ.....لّه‌ی ما، کلاس‌های آموزش نـ.....اشی و .....کّاسی دارد. ما در مسجد از .....ال یکدیـ.....ر باخبر می‌شویم.

۳

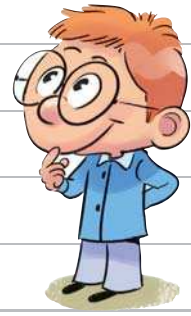

مانند نمونه با توجّه به صدای «و»، هر یک از کلمه‌های داده‌شده را در طبقه‌ی مربوط به خودش قرار بده.

گوش، خودکار، روان، خواهش، خواست
نوشت، تو، گروهی، برویم، خواهر، موش، بیست و پنج

صدای اُ	حوصله	.....	.....	.....
صدای وِ	ورزش	.....	.....	.....
صدای او	صورت	.....	.....	.....
بی‌صدا	خواب	.....	.....	.....

۴ جاهای خالی را مانند نمونه کامل کن و معنی هر کلمه را بنویس.

با + ادب = باادب: یعنی کسی که ادب دارد.

الف) با + سواد = ... : .....

ب) با + سلیقه = ... : .....

پ) با + دقّت = ... : .....

ت) با + نظم = ... : .....

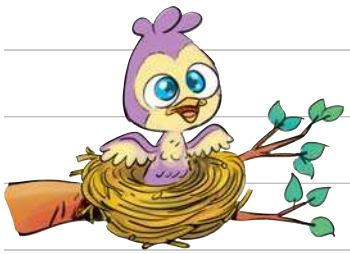

۵ جاهای خالی را با کلمه‌های مناسب پر کن.

الف) به چیزی که ارزش دارد ..... می‌گویند.

ب) ..... یعنی کسی که حوصله دارد.

پ) به کسی که از چیزی خبر دارد ..... می‌گویند.

ت) ..... یعنی کسی که حجاب دارد.

۶ با کلمه‌های زیر جمله‌های زیبا بساز.

الف) نماز جماعت: .....

ب) حوض: .....

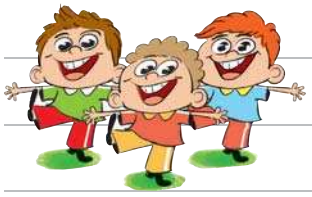

۷ با استفاده از کلمه‌های «بانظم» و «بادقّت» برای تصویر مقابل دو جمله‌ی زیبا بنویس.

۸ با مرتّب‌کردن کلمه‌های درهم ریخته جمله‌های مناسب بنویس.

خوش‌حال ـ بسیار ـ بودند ـ ما ـ محلّه‌ی ـ مردم

.....

همکاری ـ از ـ تشکّر کرد ـ کسانی ـ امام جماعت ـ که ـ کرده بودند

.....

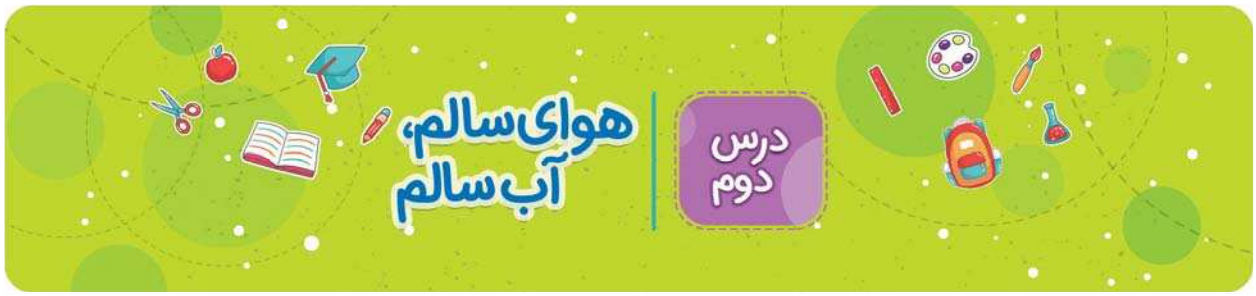

۱ کدام‌یک از این تصویرها، هوای آلوده را نشان می‌دهد؟

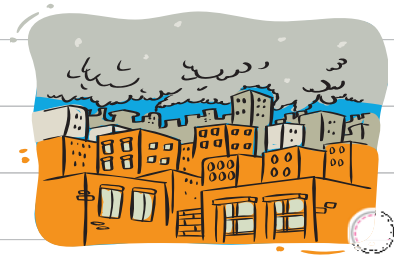

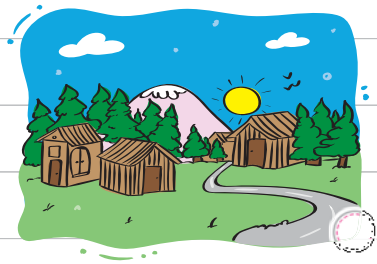

• چرا هوا آلوده شده؟

۲ همه‌ی ..... برای زندگی به آب سالم نیاز دارند.

۳ کدام‌یک از کارهای زیر باعث آلوده‌شدن هوا نمی‌شود؟

۱) استفاده‌ی زیاد از وسایل نقلیه‌ی شخصی

۲) کاشت درخت و گیاهان در سطح شهر

۳) انتقال کارخانه‌ها به داخل شهر

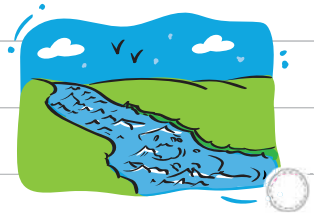

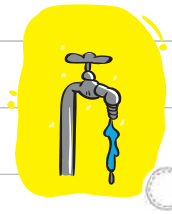

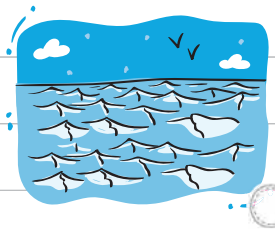

۴ آب کدام‌یک از تصویرهای زیر قابل آشامیدن است؟

۵ برای جلوگیری از آلودگی رودخانه‌ها کدام‌یک از کارهای زیر مؤثر است؟

۱) ریختن زباله‌ها در سطل‌های مخصوص آن

۲) کاشتن درخت در اطراف رودخانه

۳) مصرف‌نکردن مواد غذایی در اطراف رودخانه

۶ جمله‌ی زیر را ادامه بده.

• اگر آب رودخانه‌ای خشک شود، جانداران داخل و اطراف آن .....

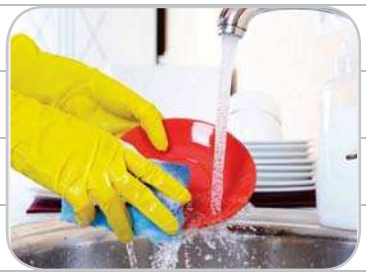

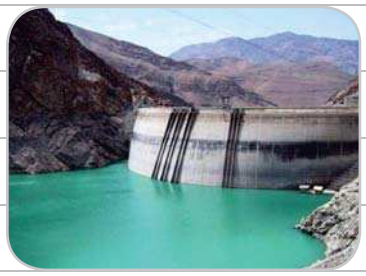

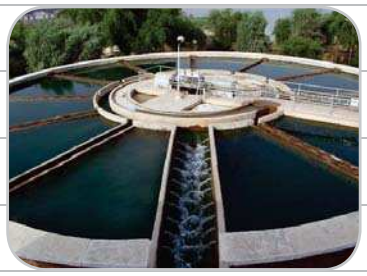

۷ هر تصویر چه چیزی را نشان می‌دهد؟

....

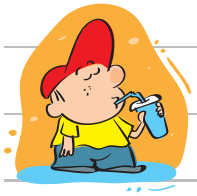

۸ آبی که می‌آشامیم چه مراحلی را در تصفیه‌خانه گذرانده؟

۹ تأثیر هوای آلوده را بر زندگی گروه‌های زیر بنویس.

۱ جانوران:

۲ گیاهان:

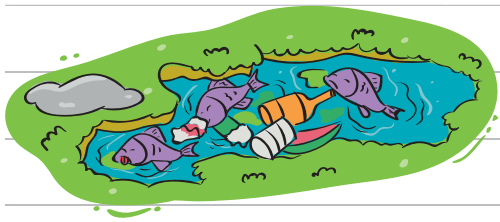

۱۰ با توجه به تصویر فکر می‌کنی علت مردن ماهی‌ها چیست؟

- انتظار ماهی‌های رودخانه از انسان‌ها چیست؟

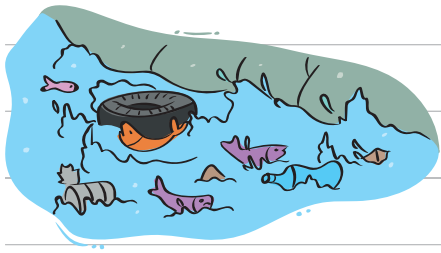

۱۱ نتیجه‌ی آلودگی را در هر یک از محیط‌های زیر بنویس.

۱ رودخانه:

۲ هوا:

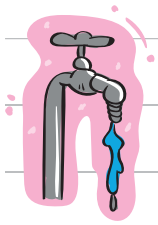

۱۲ راه‌های درست مصرف آب چیست؟

۱۳ هر کدام از جانداران زیر از آب چه استفاده‌هایی می‌کنند؟

- انسان:
- جانوران:
- گیاهان:

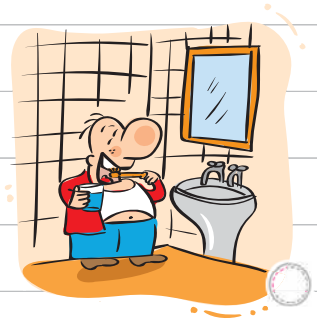

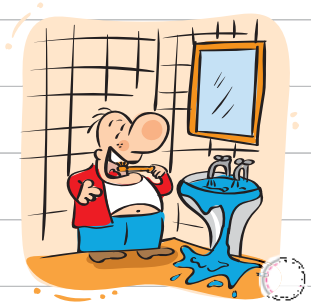

۱۴ کدام‌یک درست و کدام‌یک غلط است؟ چرا؟

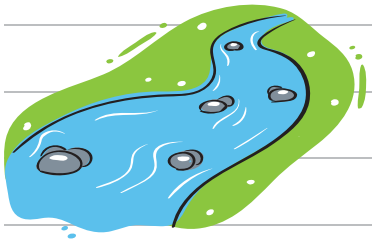

۱۵ چرا آب رودخانه‌ها بهداشتی و قابل آشامیدن نیست؟

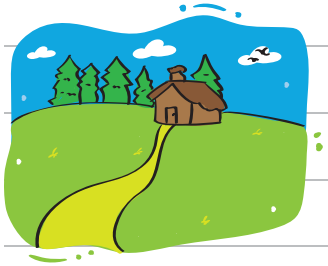

۱۶ چگونه می‌توانیم هوای سالم داشته باشیم؟

۱۷ چگونه می‌توانیم به حفظ محیط زندگی جانوران کمک کنیم؟

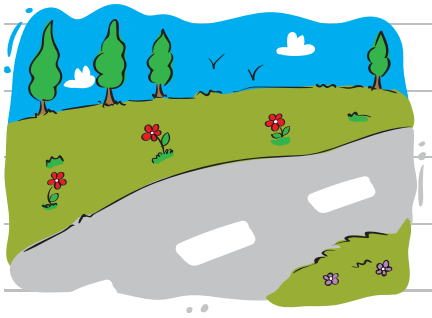

۱۸ پیشنهادهای خود را برای داشتن محیط سالم بنویس.